Epreuve de Sciences Industrielles FILIERE MP

En dehors de l'espace réponse réservé à chaque partie l'espace libre page 16 peut être utilisé, mais le candidat identifiera clairement le numéro de la question à laquelle il répond.

1. ETUDE DU CYCLE DE DEMARRAGE DU MOTEUR [Q1]

Question 1 :

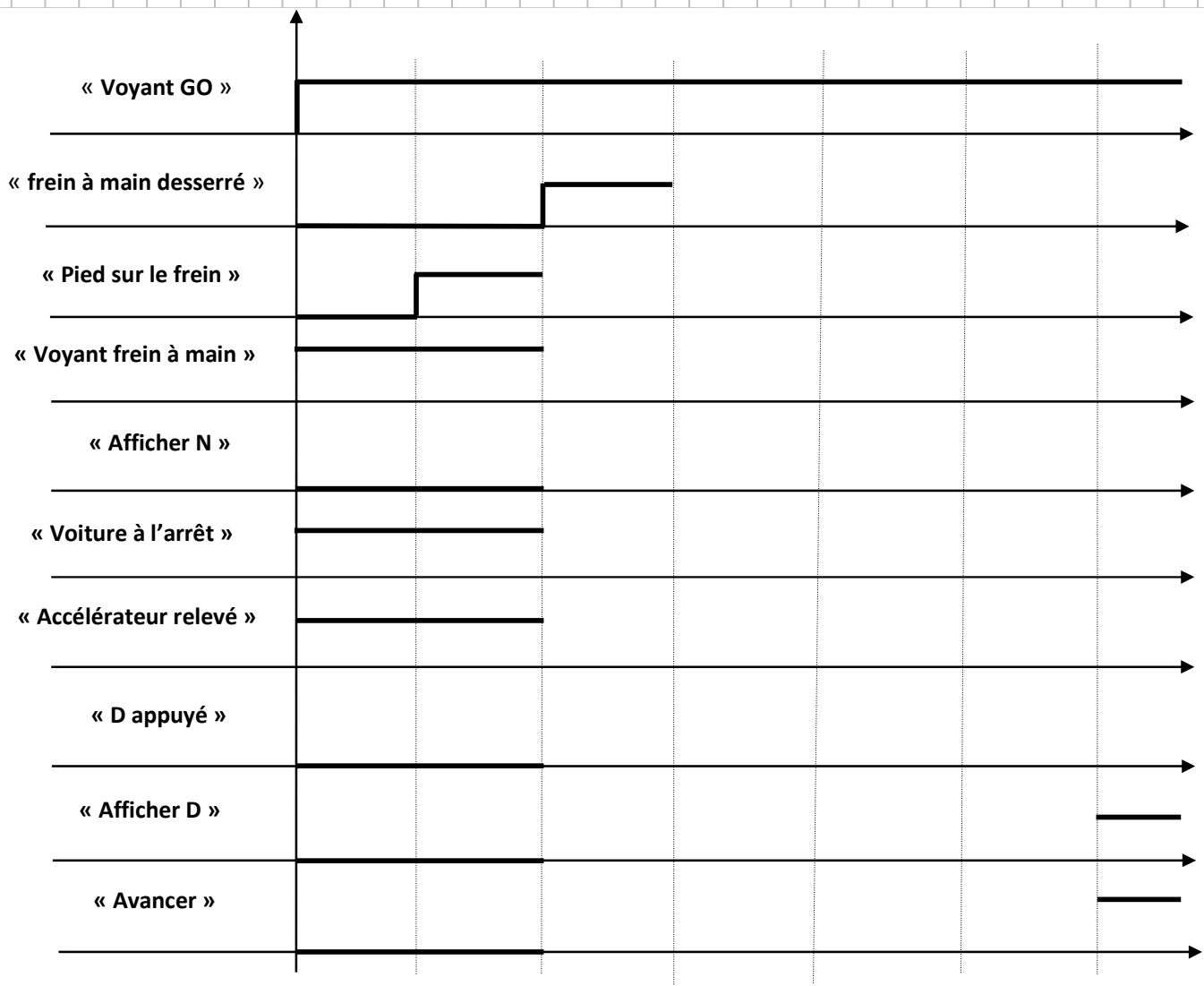

Ne rien écrire dans la partie barrée

2. VERIFICATION DES PERFORMANCES ANNONCEES DU VEHICULE [Q2 à Q5]

2.1 Vérification des exigences de vitesse, d'accélération maxi et de couple maxi disponible du véhicule

Question 2 :

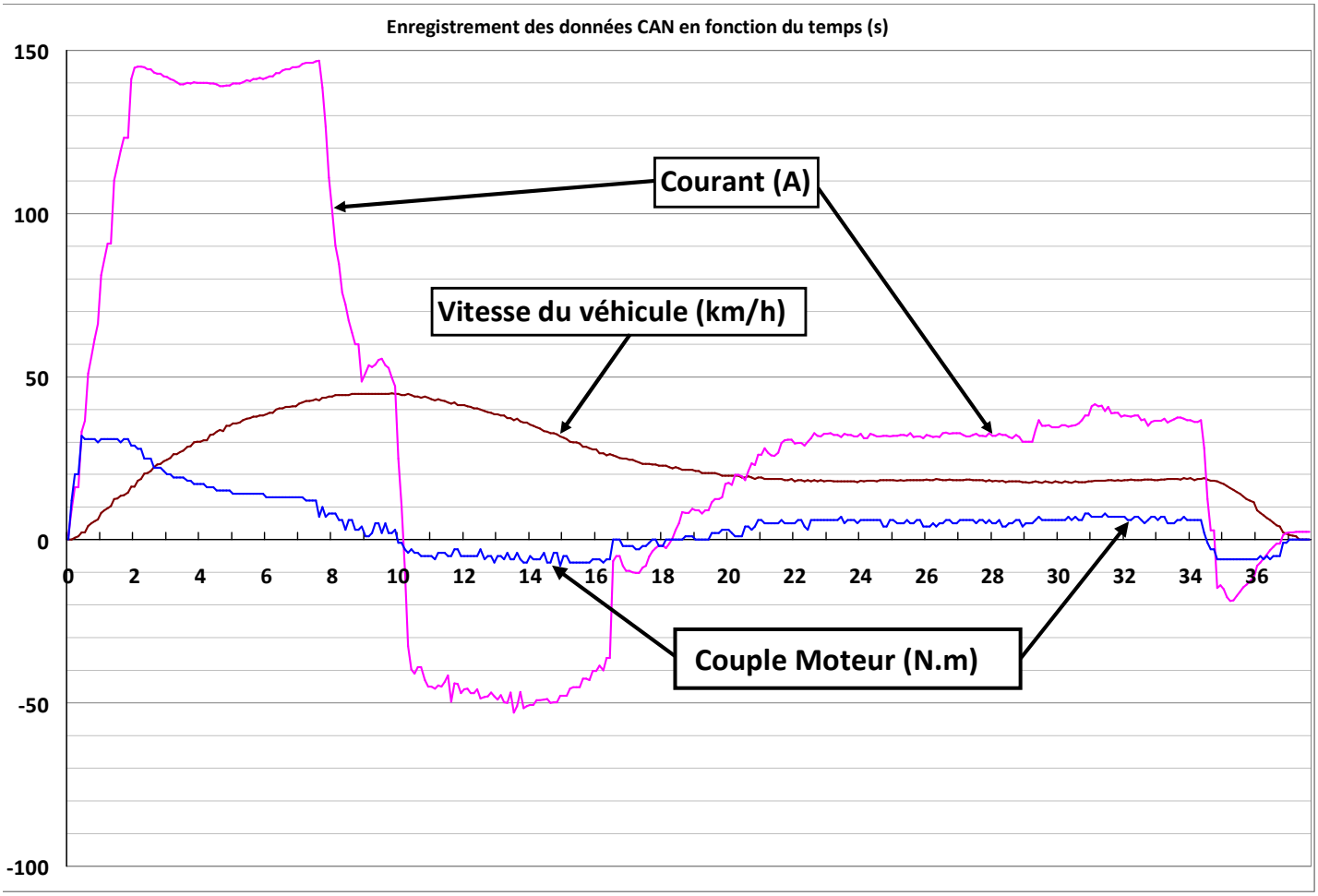

Ne rien écrire dans la partie barrée

Question 3 :

Vitesse Maxi =

Conclusion :

Temps d'accélération =

Conclusion :

Couple Maxi =

2.2 Vérification de l'exigence sur l'autonomie du véhicule

Question 4 :

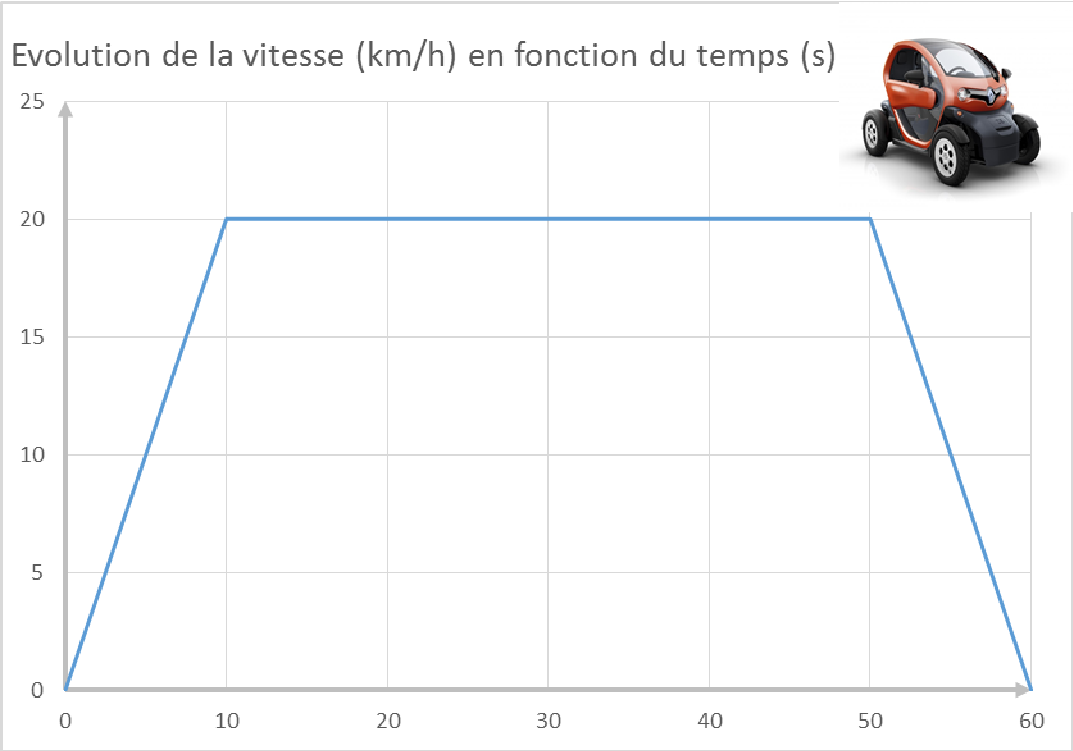

Distance parcourue d =

Ne rien écrire dans la partie barrée

Question 5 :

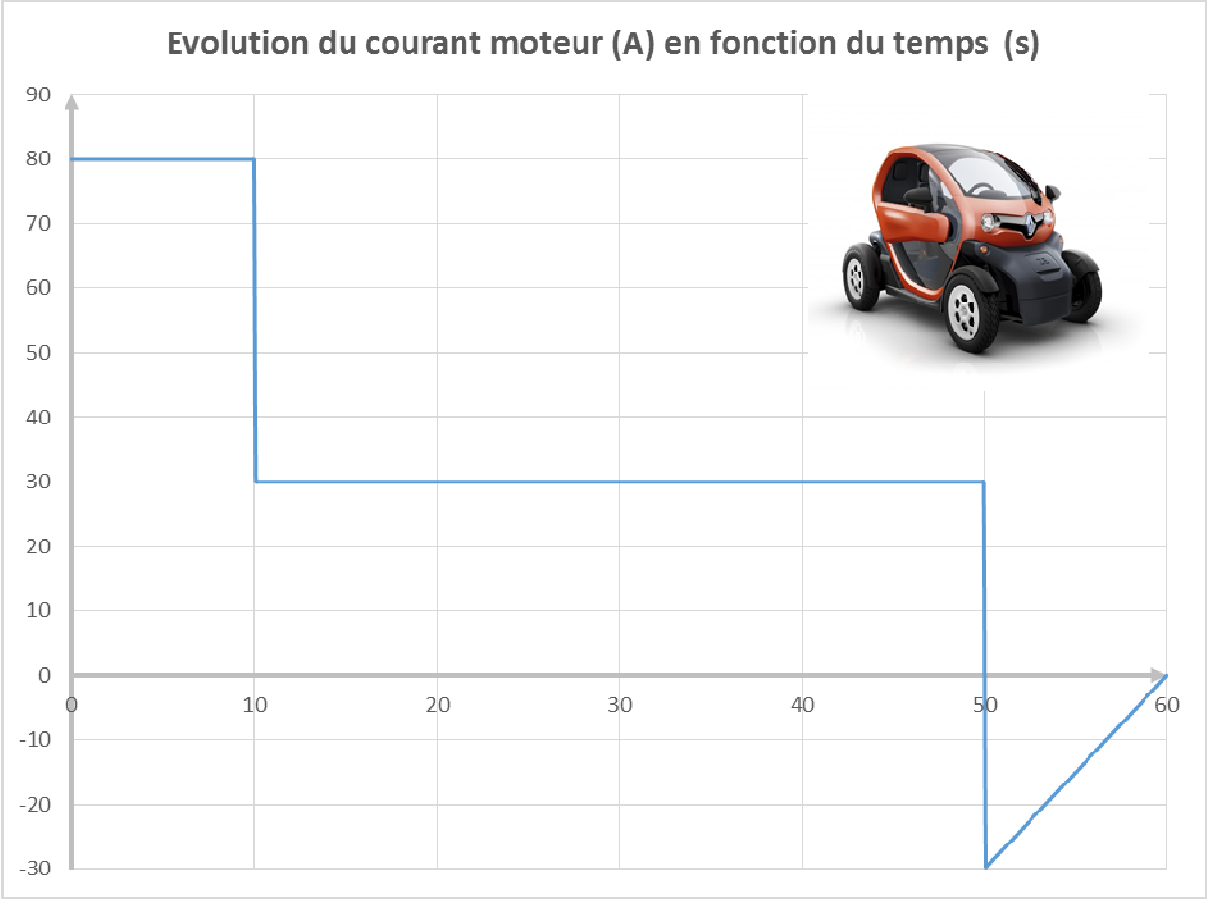

Capacité nécessaire =

Autonomie =

Conclusion :

Ne rien écrire dans la partie barrée

3. CHOIX DU MOTO-REDUCTEUR [Q6 à Q11]

Question 6 :

Théorème Energie-Puissance :

Puissances extérieures :

Puissances intérieures :

Energies Cinétiques :

Equation :

Ne rien écrire dans la partie barrée

Question 7 :

Equation obtenue :

Question 8 :

Relation entre (V et ω_{10}) :

Relation entre (V et ω_{20}) :

Relation entre (ω_m et ω_{10}) :

Fr = **Méq =**

Ne rien écrire dans la partie barrée

Question 9 :

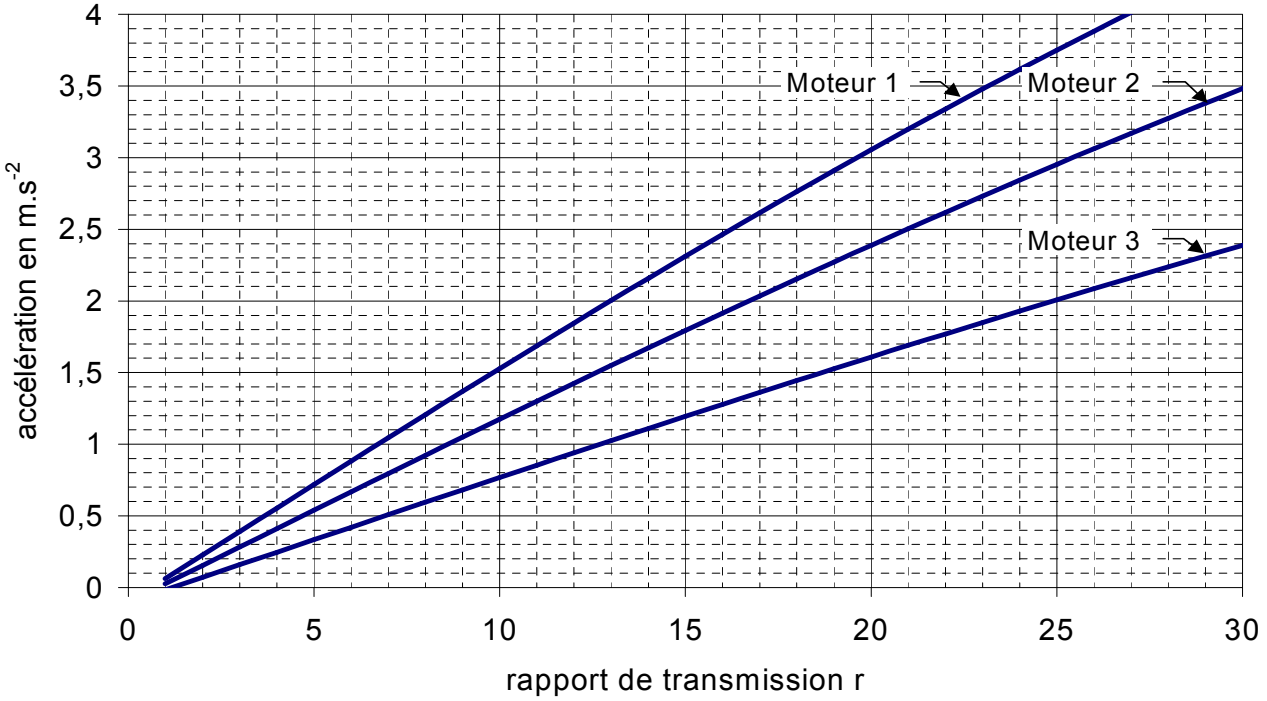

Accélération souhaitée =

Moteur 1	Moteur 2	Moteur 3
r_{mini} =	r_{mini} =	r_{mini} =

Ne rien écrire dans la partie barrée

Question 10 :

r_{max} =

Question 11 :

4. MODELISATION DE LA MISE EN MOUVEMENT DU VEHICULE [Q12 à Q19]

Question 12 :

A(p) =

B(p) =

Question 13 :

$$\frac{I(p)}{I_c(p)} =$$

Ne rien écrire dans la partie barrée

Question 14 :

Question 15 :

Question 16 :

$t_{r5\%}$ =

Question 17 :

t_{max} =

Ne rien écrire dans la partie barrée

Question 18 :

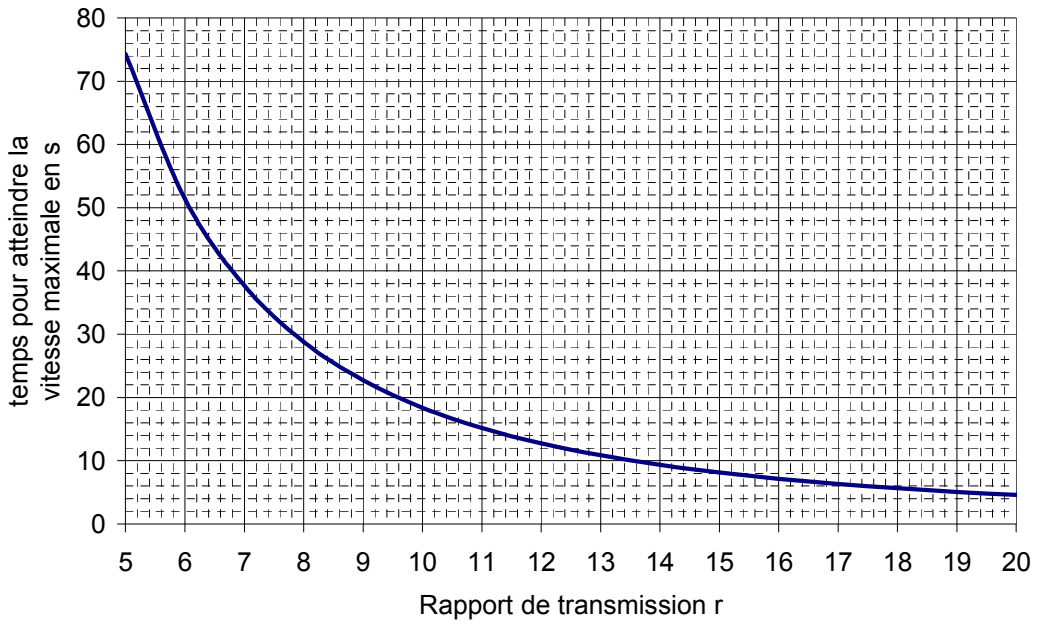

Proposition et conclusion :

Question 19 :

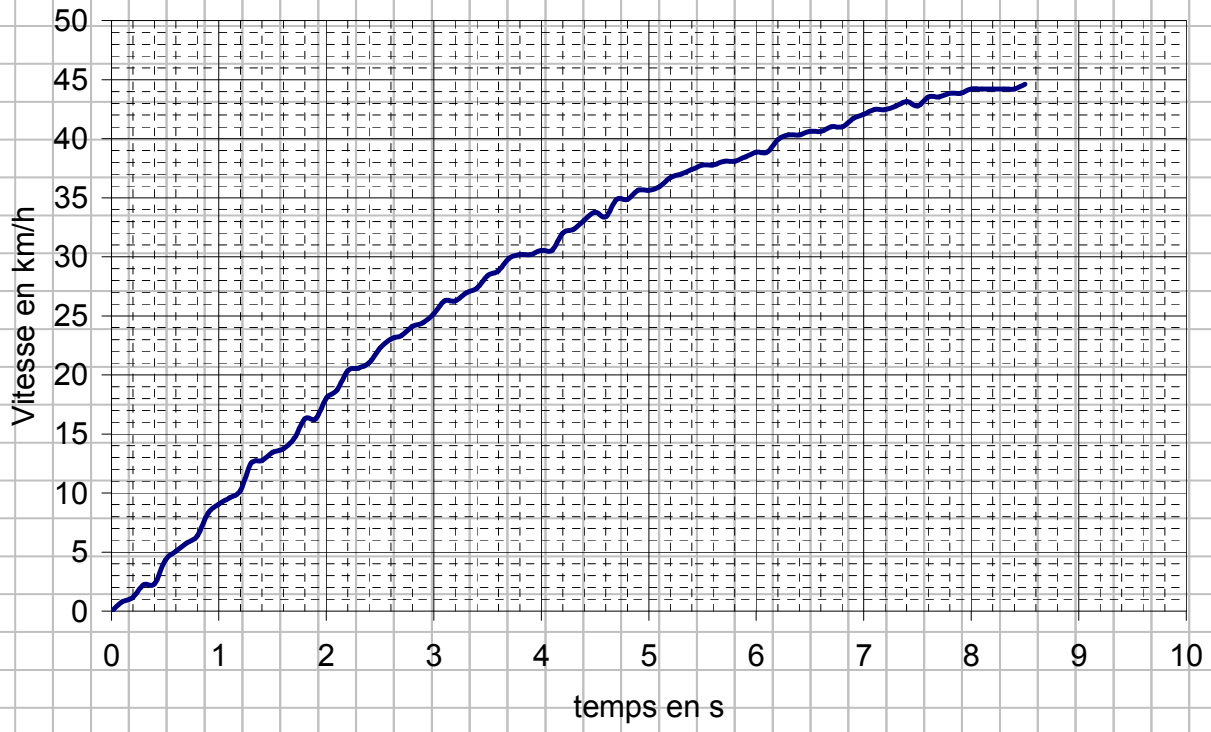

Ne rien écrire dans la partie barrée

Question 19 : (suite)

Zone 1

v(t) =

Zone 2

v(t) =

5. RECUPERATION D'ENERGIE [Q20 à Q23]

Question 20 :

Justification du bloc $\frac{1}{R_m + L_m.p}$ **:**

Justification du bloc $\frac{1}{C.p}$ **:**

Ne rien écrire dans la partie barrée

Question 21 :

décélération a_0 =

Question 22 :

v_∞ =

Ne rien écrire dans la partie barrée

Question 23 :

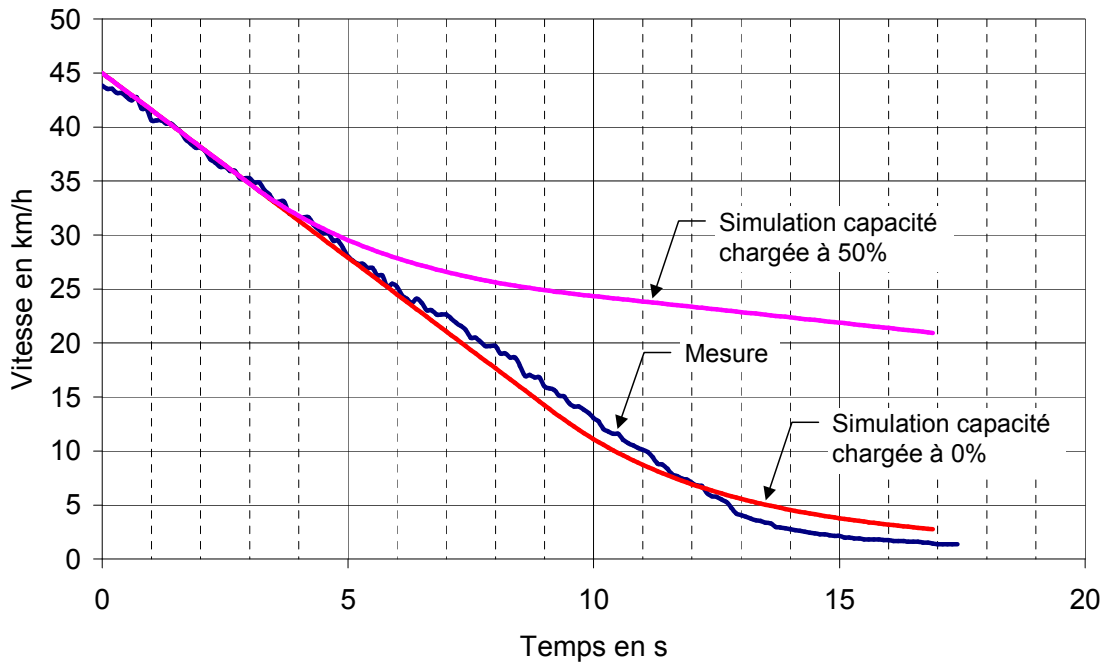

Réduction de vitesse de 30%

$Temps_{30\%}$ (simulation $_{0\%}$) =

$Temps_{30\%}$ (simulation $_{50\%}$) =

$Temps_{30\%}$ (mesure) =

Réduction de vitesse de 50%

$Temps_{50\%}$ (simulation $_{0\%}$) =

$Temps_{50\%}$ (simulation $_{50\%}$) =

$Temps_{50\%}$ (mesure) =

Conclusion sur le modèle utilisé :

Ne rien écrire dans la partie barrée

Ne rien écrire dans la partie barrée

Ne rien écrire dans la partie barrée